PHÒNG GD & ĐT **TRƯỜNG TH**	**BÀI KIỂM TRA CUỐI HỌC KỲ I NĂM HỌC 2018 – 2019** **MÔN TIN HỌC LỚP 4 - Đề 1**
Họ tên học sinh:……. **Lớp :……Trường: ……**	**Giáo viên coi:……..** **Giáo viên chấm:……**

Điểm	**Nhận xét :**…… …… ……

PHẦN I: LÝ THUYẾT (6 ĐIỂM)

Hãy khoanh tròn vào đáp án mà em cho là đúng nhất.

Câu 1: Câu nào dưới đây là đúng:

A. Máy tính có khả năng làm việc nhanh, chính xác, liên tục và giao tiếp thân thiện với con người.

B. Máy tính làm việc rất chậm và không chính xác.

C. Máy tính không thể tính toán được.

Câu 2: Chương trình và thông tin quan trọng thường được lưu ở đâu ?

A. Bộ xử lí **B.** Bàn phím **C.** Đĩa cứng

Câu 3. Công cụ nào dưới đây dùng để vẽ hình chữ nhật?

A. 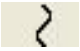 **B.** 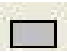 **C.** 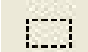

Câu 4: Để vẽ được hình vuông em làm thế nào?

A. Em dùng công cụ đường thẳng..

B. Em thực hiện các bước như vẽ hình chữ nhật, nhưng trong lúc kéo thả chuột em nhấn đồng thời phím **Ctrl**

C. Em thực hiện các bước như vẽ hình chữ nhật, nhưng trong lúc kéo thả chuột em nhấn đồng thời phím **Shift**

Câu 5: Gõ bàn phím bằng 10 ngón tay có lợi ích gì?

A. Gõ nhanh hơn, chính xác hơn

B. Tiết kiệm được thời gian và công sức

C. Tất cả các lợi ích trên

VnDoc.com VnDoc - Tải tài liệu, văn bản pháp luật, biểu mẫu miễn phí

Câu 6: **Hai phím Shift nằm ở hàng phím nào?**

A. Hàng phím trên **B**. Hàng Phím cơ sở **C.** Hàng phím dưới

Câu 7 : Khu rừng nhiệt đới trong phần mềm có bao nhiêu tầng sinh thái

A. 1 **B.** 4 **C**. 3 **D**. 2

Câu 8 : Phần mềm Golf cho phép mấy người cùng chơi ?

A. Chỉ cho phép một người chơi.

B. Cho phép hai người chơi, hai người lần lượt đánh bóng vào lỗ

C. Cho phép từ 1 đến 4 người chơi.

PHẦN II: TỰ LUẬN (4 ĐIỂM)

Câu 1*:* Điền từ thích hợp vào chỗ trống (...) để được câu hoàn chỉnh. (2 điểm)

A, Bàn phím và chuột giúp em đưa .....để máy tính xử lý theo chỉ dẫn của.....

B, Màn hình cho em biết ..... (kết quả) sau khi được máy tính.....

Câu 2*:* Em hãy so sánh đểm giống và khác nhau giữa hai công cụ vẽ tự do là cọ vẽ và bút chì .(2 điểm)

.....

.....

.....

.....

.....

.....

.....

Ma trận đề kiểm tra cuối học kì I, lớp 4

Mạch kiến thức, kĩ năng	Số câu và số điểm	Mức 1		Mức 2		Mức 3		Mức 4	
		TNKQ	TL	TN	TL	TN	TL	TN	TL
Khám phá máy tính	Câu	c1,c2					c1		
	Số điểm	1,0					3,0		
Em tập vẽ	Câu	c3		c4					c2
	Số điểm	0,5		0,5					3,0
Em tập gõ mười ngón	Câu	c5, c6							
	Số điểm	1,0							
Học và chơi cùng máy tính	Câu	c7		c8					
	Số điểm	0,5		0,5					
Tổng	Số câu	6		2			1		1
	Số điểm	3,0		1,0			3,0		3,0

<u>ĐÁP ÁN – THANG ĐIỂM</u>

Phần I: Trắc nghiệm (6đ)

Mỗi câu đúng 0,5đ

Câu	1	2	3	4	5	6	7	8	9	10	11	12
Đáp án	A	C	C	B	B	C	C	C	B	C	C	D

Phần 2: Tự luận: (4đ)

Câu 1: (2đ, mỗi chỗ điền đúng 0,5đ)

A, Thông tin vào, chương trình.

B, Thông tin ra, xử lí

Câu 2: (2đ, mỗi câu điền đúng 0,5đ)

Hai công cụ vẽ tự do là cọ vẽ và bút chì có điểm giống và khác nhau là:

- Giống nhau: đều thực hiện theo ba bước:

1. Chọn công cụ cọ vẽ
2. Chọn màu vẽ
3. Kéo thả chuột để vẽ.

- Khác nhau: Công cụ bút chì chỉ có một nét vẽ nên không cần chọn nét vẽ. Còn công cụ cọ vẽ có nhiều nét vẽ nên khi vẽ phải chọn nét vẽ mới kéo thả chuột để vẽ.

VnDoc.com VnDoc - Tải tài liệu, văn bản pháp luật, biểu mẫu miễn phí

BÀI KIỂM TRA CUỐI HỌC KỲ I

NĂM HỌC 2018 – 2019

MÔN TIN HỌC LỚP 4 - Đề 2

I. LÝ THUYẾT (5 Điểm)

Khoanh tròn vào câu trả lời đúng nhất.

Câu 1. Thiết bị nào không phải là thiết bị lưu trữ ngoài?

A. USB B. Ổ cứng

C. Đĩa CD D. Main

Câu 2.

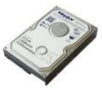

(1điểm). Nêu tên thiết bị sau ?

.....

Câu 3. Bộ phận nào của máy tính làm nhiệm vụ đưa thông tin vào?

A. Màn hình B. Thân máy tính

C. Loa D. Bàn phím và chuột

Câu 4. Em nhấn giữ phím nào trong khi kéo thả chuột để sao chép hình ?

A. Shift B. Ctrl C. Delete D. Backspace

Câu 5. Hãy chỉ ra biểu tượng của công cụ vẽ tự do bằng cọ vẽ ?

A. 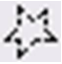 B. 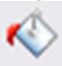 C. 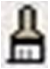 D. 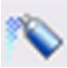

Câu 6. Để lưu hình vẽ em nhấn tổ hợp phím nào sau đây:

A. Ctrl và S B. Ctrl và Z C. Ctrl và G D. Ctrl và N

Câu 7. Khi tập gõ phím Shift do ngón nào phụ trách ?

A. ngón trỏ B. Ngón áp út

C. Ngón út của hai bàn tay D. Ngón giữa

Câu 8. Gõ phím bằng 10 ngón tay có lợi :

A. Gõ nhanh hơn

B. Gõ chính xác hơn

C. Tiết kiệm được thời gian và công sức

D. Tất cả các lợi ích trên.

Câu 9. Khi đặt tay trên bàn phím để gõ chữ tay luôn đặt ở hàng phím

A. Hàng phím cơ sở B. Hàng phím số C. Hàng phím trên D. Hàng phím dưới

Câu 10. Hãy chỉ ra biểu tượng của công cụ tô màu?

A. 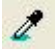 B. 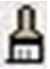

C. 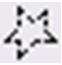 D. 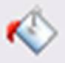

II. THỰC HÀNH 3 (điểm)

VnDoc.com VnDoc - Tải tài liệu, văn bản pháp luật, biểu mẫu miễn phí

Câu 1:

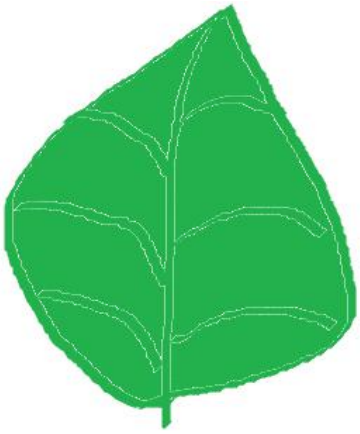

Em hãy sử dụng các công cụ thích hợp trong phần mềm Paint để vẽ chiếc lá theo mẫu sau: (3 điểm**)**

Câu 2: Mở phần mềm soạn thảo văn bản gõ và trình bày theo mẫu sau: (2 điểm)

Tháp Mười đẹp nhứt bông sen
Việt Nam đẹp nhứt có tên Cụ Hồ
Bông sen dành để lễ chùa
Cụ Hồ mãi mãi tôn thờ trong tâm

BÀI KIỂM TRA CUỐI HỌC KỲ I

NĂM HỌC 2018 – 2019

MÔN TIN HỌC LỚP 4 - Đề 3

PHẦN TRẮC NGHIỆM (5 điểm)

Em hãy khoanh tròn vào đáp án đúng nhất.

Câu 1: *(0.5 điểm)*

Để vẽ một ngôi nhà bằng Paint em cần 3 công cụ chính là?

A. Công cụ vẽ tam giác, đường tròn, tô màu nền
B. Công cụ bút chì, đường thẳng, tô màu nền
C. Công cụ vẽ hình đa giác, đường tròn, bút chì
D. Công cụ đường thẳng, hình vuông, cọ vẽ

Câu 2: *(0.5 điểm)*

Để xoay một mặt Chợ Bến Thành 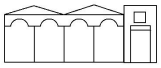 **thành** 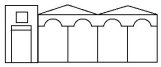 **em sử dụng công cụ chọn** 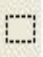 **và tiếp theo là chọn?**

A. Rotate right 90°
B. Rotate left 90°
C. Rotate – Flip horizontal
D. Rotate 180°

Câu 3: *(0.5 điểm)*

Trong chương trình vẽ Paint, để sao chép hình vẽ em thao tác:

A. Dùng công cụ 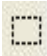 chọn hình cần sao chép ->Giữ phím Ctrl và rê chuột
B. Dùng công cụ 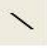 chọn hình cần sao chép ->Giữ phím Ctrl và rê chuột
C. Dùng công cụ 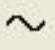 chọn hình cần sao chép ->Giữ phím Ctrl và rê chuột
D. Dùng công cụ 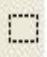 chọn hình cần sao chép ->Giữ phím Caps Lock và rê chuột

Câu 4: *(0.5 điểm)*

Trong phần mềm vẽ Paint, khi vẽ cảnh biển em cần chú ý đến luật phối cảnh là:

A. Vẽ tự do thích cái nào thì mờ cái nào rõ thì rõ theo ý thích.
B. Vật càng xa thì vẽ càng to và rõ hơn vật ở gần.
C. Vật càng xa thì vẽ càng nhỏ và mờ hơn vật ở gần
D. Vật ở xa phải vẽ rõ và to, vật ở gần chỉ cần nhỏ là được

Câu 5:

Trong Micorosoft Office PowerPoint, để thêm khung văn bản em thao tác?

A. Chọn Transitions -> Text Box -> Nhấn giữ chuột để vẽ khung -> Nhập văn bản
B. Chọn Review -> Text Box -> Nhấn giữ chuột để vẽ khung -> Nhập văn bản
C. Chọn Design -> Text Box -> Nhấn giữ chuột để vẽ khung-> Nhập văn bản
D. Chọn Insert -> Text Box -> Nhấn giữ chuột để vẽ khung -> Nhập văn bản

VnDoc.com VnDoc - Tải tài liệu, văn bản pháp luật, biểu mẫu miễn phí

Câu 6: **Trong Micorosoft Office PowerPoint, muốn xem thao tác trình diễn hiệu ứng ngoài nút chọn Play em còn có thể sử dụng phím nào để thay thế?**
(0.5 điểm)

A. Phím F6
B. Phím F5
C. Phím F4
D. Phím F3

Câu 7: **Trong Micorosoft Office PowerPoint, để chèn hình ảnh em thao tác:**
(0.5 điểm)

A. Insert-> Picture
B. Home -> Picture
C. Design -> Picture
D. View -> Picture

Câu 8: **Trong Micorosoft Office PowerPoint, để tạo hiệu ứng cho đối tượng, em dùng nhóm lệnh?**
(0.5 điểm)

A. Home B. Design C. Slide Show D. Animations

Câu 9: **Trong chương trình Photo Story 3 For Windows, để bắt đầu 1 câu chuyện mới em lựa chọn:**
(0.5 điểm)

A. Edit a project
B. Play a story
C. Begin a new story
D. Import Pictur

Câu 10: **Trong chương trình Photo Story 3 For Windows, để tạo hiệu ứng cho hình ảnh em làm các bước:**
(0.5 điểm)

A. Transition -> Start current picture using a transition
B. Start current picture using a transition -> Transition
C. Reset -> Cutomize Motion
D. Transition -> Cutomize Motion

PHẦN TỰ LUẬN (5 ĐIỂM)

Câu 1: Em hãy sử dụng Photo story 3 biên soạn 1 đoạn phim với chủ đề: Động vật (3 điểm)

Câu 2: Em hãy thay đổi thời gian chuyển động của các hình ảnh vừa biên soạn với thời gian 5 giây. (2 điểm)

VnDoc.com VnDoc - Tải tài liệu, văn bản pháp luật, biểu mẫu miễn phí

BÀI KIỂM TRA CUỐI HỌC KỲ I

NĂM HỌC 2018 – 2019

MÔN TIN HỌC LỚP 4 - Đề 4

PHẦN I: TRẮC NGHIỆM

Em hãy khoanh tròn vào chữ cái trước đáp án đúng:

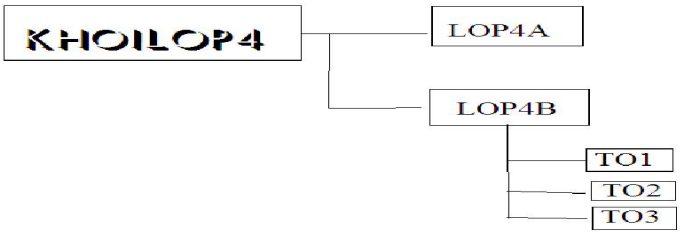

Cho sơ đồ hoàn thiện câu hỏi 1,2

Câu 1. Thư mục LOP4B là thư mục con của thư mục nào?

A. KHOILOP4 B. TO1 C. TO2 D. TO3

Câu 2: Thư mục LOP4B có những thư mục con nào?

A.TO1,TO2,TO4 B.TO3,TO1,TO2 C. TO3,TO1 D. TO3

Câu 3. Theo em việc tạo thư mục có tác dụng như thế nào?

A. Tạo thư mục giúp em lưu trữ thông tin và tìm kiếm thông tin một cách dễ dàng.

B. Tạo thư mục không lưu trữ được thông tin.

C. Tạo thư mục chỉ lưu trữ được các bài hát.

D. Cả A,B,C đều đúng

Câu 4. Chuột, bàn phím thuộc nhóm thiết bị gì?

A. Nhóm thiết bị ra B. Nhóm thiết bị vào.

C. Nhóm thiết bị truyền thông D. Nhóm thiết bị vào/ra

Câu 5. Em hãy chỉ ra đâu là biểu tượng của công cụ viết chữ lên hình vẽ?

A. 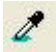 **B.** 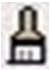 **C.** 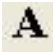 **D.** 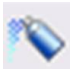

Câu 6. Trong MS Windows, biểu tượng của thư mục thường có màu gì?

A. Màu đỏ **B.** Màu xanh

C. Màu vàng **D.** Màu hồng

Câu 7. Trong Microsoft Wort để viết chữ lên hình ▭ em thực hiện?

A. Chọn hình ▭ -> Nháy nút phải chuột -> Paste.

B. Chọn hình ▭ -> Nháy nút phải chuột -> Add Text -> gõ chữ lên hình.

C. Chọn hình ▭ -> Nháy nút phải chuột -> Grouping.

VnDoc.com VnDoc - Tải tài liệu, văn bản pháp luật, biểu mẫu miễn phí

B. Chọn hình ☐ -> Nháy nút phải chuột -> Order

Câu 8. Có mấy kiểu xoay hình vẽ mà Paint có thể thực hiện?

A. 3 **B.** 2 C. 5 **D.** 4

PHẦN II: THỰC HÀNH

Câu 1.

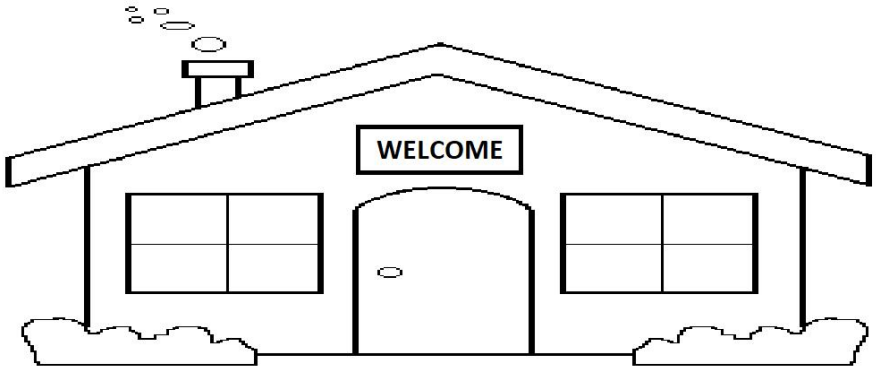

Sử dụng phần mềm Paint, hãy vẽ và tô màu bức tranh sau?

Câu 2.

Mở phần mềm soạn thảo văn bản Word hoàn thành bảng sau:

BẢNG ĐIỂM HỌC KỲ I NĂM HỌC 2018 - 2019

Stt	Tên	Điểm kỳ I				
		Toán	Tiếng Việt	Tiếng Anh	Tin học	
					Lý thuyết	Thực hành
1	Hồng	7	7	5	9	9
2	Minh	8	7	6	8	8
3	Thu	5	6	8	7	7
4	Tuấn	8	7	7	8	8
5	Mai	5	8	8	7	7

Yêu cầu: *Cỡ chữ: 14*

Phông chữ: Times New Roman

(Hết)

ĐÁP ÁN

I. <u>TRẮC NGHIỆM (4 điểm)</u>

Câu hỏi	1	2	3	4	5	6	7	8
Đáp án	A	B	A	B	C	C	B	C

II. <u>THỰC HÀNH</u> (6 điểm).

Câu 1: Khởi động phần mềm **Paint**

- Vẽ bức tranh theo mẫu (1 điểm).
- Viết được chữ « WELCOME » (1 điểm)

VnDoc.com VnDoc - Tải tài liệu, văn bản pháp luật, biểu mẫu miễn phí

- Tô màu hoàn thiện bức tranh (1 điểm)

Câu 10 : Khởi động ***phần mềm soạn thảo Microsoft Word*** .

- Tạo bảng (1 điểm)
- Thực hiện gộp ô theo mẫu (1 điểm)
- Gõ trình bày đúng mẫu (1 điểm)

Tham khảo chi tiết đề thi học kì 1 lớp 4:

https://vndoc.com/de-thi-hoc-ki-1-lop-4